สสวท

สทศ NIETS
สถาบันทดสอบทางการศึกษาแห่งชาติ (องค์การมหาชน)
National Institute of Educational Testing Service (Public Organization)

# รหัสวิชา 05 วิทยาศาสตร์

## รหัสชุดข้อสอบ 100

## สอบวันอาทิตย์ที่ 1 มีนาคม 2563

## เวลา 11.30 - 13.30 น.

ชื่อ.....นามสกุล..... เลขที่นั่งสอบ.....

สถานที่สอบ.....ห้องสอบ.....

**คำเตือน**

1. ให้ผู้เข้าสอบปฏิบัติตามระเบียบ สทศ. ว่าด้วยแนวทางปฏิบัติเกี่ยวกับการดำเนินการทดสอบ พ.ศ. 2557 อย่างเคร่งครัด
2. ห้ามนำโทรศัพท์มือถือ หรือ อุปกรณ์สื่อสาร หรือ อุปกรณ์อิเล็กทรอนิกส์ทุกชนิดเข้าห้องสอบโดยเด็ดขาด
3. ห้ามคัดลอก บันทึกภาพ หรือ เผยแพร่แบบทดสอบ หรือ กระดาษคำตอบโดยเด็ดขาด

**หากผู้เข้าสอบฝ่าฝืนข้อปฏิบัติ สทศ. อาจดำเนินการ ดังนี้**

1. ไม่ประกาศผลสอบในรายวิชานั้นๆ หรือ ทุกรายวิชา
2. แจ้งไปยังสถานศึกษาของผู้เข้าสอบ เพื่อดำเนินการทางวินัย
3. แจ้งพฤติการณ์ฝ่าฝืนไปยังสถาบันการศึกษา เพื่อประกอบการรับเข้าศึกษาต่อ
4. ดำเนินคดีตามกฎหมายในกรณีที่เกิดความเสียหายแก่ระบบการทดสอบและ สทศ.

เอกสารนี้ เป็นลิขสิทธิ์ของสถาบันทดสอบทางการศึกษาแห่งชาติ (องค์การมหาชน)
การทำซ้ำหรือดัดแปลงหรือเผยแพร่งานดังกล่าว จะถูกดำเนินคดีตามกฎหมาย

# คำชี้แจง

แบบทดสอบนี้มีวัตถุประสงค์เพื่อวัดผลสัมฤทธิ์ทางการศึกษา กลุ่มสาระการเรียนรู้วิทยาศาสตร์ ของนักเรียนระดับชั้นมัธยมศึกษาปีที่ 6 ตามมาตรฐานการเรียนรู้และตัวชี้วัดหลักสูตรแกนกลาง การศึกษาขั้นพื้นฐาน พุทธศักราช 2551

<u>รายละเอียดแบบทดสอบ</u> แบบทดสอบฉบับนี้มี 46 หน้า จำนวน 44 ข้อ

<u>วิธีการตอบ</u> ให้ใช้ดินสอดำ 2B ระบายในวงกลมที่เป็นคำตอบในกระดาษคำตอบ

<u>เกณฑ์การให้คะแนน</u> (คะแนนเต็ม 100 คะแนน)

ตอนที่ 1 แบบปรนัย 4 ตัวเลือก ตอบถูกข้อละ 2 คะแนน

ตอนที่ 2 แบบปรนัยเลือกตอบเชิงซ้อน 1 ข้อ มี 3 คำถามย่อย

ตอบถูก 3 คำถามย่อย ได้ 5 คะแนน

ตอบถูก 2 คำถามย่อย ได้ 2.5 คะแนน

ตอบถูก 1 คำถามย่อย หรือตอบไม่ถูกทั้งหมด ได้ 0 คะแนน

<u>ข้อปฏิบัติในการสอบ</u>

1. เขียนชื่อ – นามสกุล เลขที่นั่งสอบ สถานที่สอบ และห้องสอบบนหน้าปกแบบทดสอบ
2. ตรวจสอบชื่อ – นามสกุล เลขที่นั่งสอบ รหัสวิชาที่สอบ เลขประจำตัวประชาชน 13 หลัก ในกระดาษคำตอบว่าตรงกับตัวผู้เข้าสอบหรือไม่ กรณีที่ไม่ตรงให้แจ้งผู้คุมสอบเพื่อขอกระดาษคำตอบสำรอง แล้วกรอก / ระบายให้สมบูรณ์
3. <u>แบบทดสอบวิชานี้มีหลายชุด ให้ใช้ดินสอดำ 2B ระบายวงกลมหน้าตัวเลขที่เป็นรหัสชุดข้อสอบที่อยู่ด้านบนของกระดาษคำตอบให้ถูกต้องตรงกับตัวเลขรหัสชุดข้อสอบบนหน้าปกแบบทดสอบ</u>
4. อ่านคำแนะนำวิธีการตอบข้อสอบให้เข้าใจ แล้วตอบข้อสอบด้วยตนเองและไม่เอื้อให้ผู้อื่นคัดลอกคำตอบได้
5. เมื่อสอบเสร็จ ให้สอดกระดาษคำตอบไว้ในแบบทดสอบ
6. ไม่อนุญาตให้ผู้เข้าสอบออกจากห้องสอบ ก่อนหมดเวลาสอบ
7. ไม่อนุญาตให้ผู้คุมสอบเปิดอ่านข้อสอบ

**ตอนที่ 1** แบบปรนัย 5 ตัวเลือก เลือก 1 คำตอบที่ถูกที่สุด

จำนวน 40 ข้อ (ข้อ 1 - 40) ข้อละ 2 คะแนน

รวม 80 คะแนน

1.

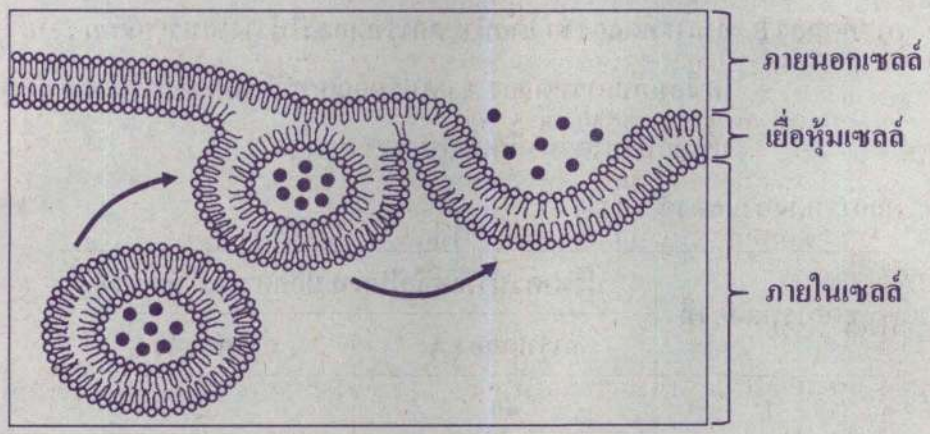

ภาพแสดงการลำเลียงสารผ่านเซลล์รูปแบบหนึ่ง โดยลูกศรแสดงลำดับเหตุการณ์ที่เกิดขึ้นดังนี้

ภาพนี้เป็นกระบวนการลำเลียงสารแบบใด และข้อใดระบุตัวอย่างของการลำเลียงสารด้วยกระบวนการนี้ได้ถูกต้อง

| | กระบวนการลำเลียงสาร | ตัวอย่างการลำเลียงสาร |
|---|---|---|
| 1. | เอกโซไซโทซิส | การดูดน้ำกลับผ่านท่อหน่วยไต |
| 2. | เอกโซไซโทซิส | การหลั่งเอนไซม์จากเซลล์ของผนังลำไส้เล็กเพื่อย่อยอาหาร |
| 3. | เอนโดไซโทซิส | การแลกเปลี่ยนแก๊สบริเวณถุงลมปอด |
| 4. | เอนโดไซโทซิส | การจับกินเพื่อทำลายแบคทีเรียของเซลล์เม็ดเลือดขาว |
| 5. | เอนโดไซโทซิส | การดูดซึมแร่ธาตุในดินเข้าสู่เซลล์รากพืชผ่านโปรตีนตัวพา |

2. ศึกษาอัตราการคายน้ำของพืชชนิดหนึ่งที่มีขนาด อายุ และได้รับปริมาณแสงเท่ากัน โดยนำพืชใส่ในกระบอกตวงที่มีน้ำ 50 มิลลิลิตร และมีน้ำมัน 5 มิลลิลิตร เททับอยู่ จำนวน 3 ชุดการทดลอง จากนั้น นำชุดการทดลองแต่ละชุดมาทำการทดลอง A และ B ตามลำดับ ดังนี้

<u>การทดลอง A</u> นำแต่ละชุดการทดลองไปวางไว้ในบริเวณที่มีความชื้นสัมพัทธ์ต่างกัน โดยปัจจัยอื่น ๆ เหมือนกันเป็นเวลา 3 ชั่วโมง บันทึกปริมาตรน้ำที่เหลือในกระบอกตวง

<u>การทดลอง B</u> ทำการทดลองซ้ำ โดยนำชุดการทดลองไปวางในบริเวณที่มีความชื้นสัมพัทธ์เหมือนกับการทดลอง A แต่ปรับอุณหภูมิในทุกชุดการทดลองให้สูงขึ้น บันทึกปริมาตรน้ำที่เหลือในกระบอกตวง

ผลการทดลองแสดงดังตาราง

| ชุดการทดลองที่ | ปริมาตรน้ำที่เหลือในกระบอกตวง (มิลลิลิตร) | |
|---|---|---|
| | การทดลอง A | การทดลอง B |
| 1 | 40 | 35 |
| 2 | 35 | 30 |
| 3 | 45 | 40 |

จากข้อมูล ข้อใดถูกต้อง

1. ชุดการทดลองที่ 1 มีความชื้นสัมพัทธ์ต่ำกว่าชุดการทดลองที่ 2
2. ชุดการทดลองที่ 1 มีความชื้นสัมพัทธ์สูงกว่าชุดการทดลองที่ 3
3. ชุดการทดลองที่ 3 มีความชื้นสัมพัทธ์ต่ำกว่าชุดการทดลองที่ 2
4. เมื่ออุณหภูมิสูงขึ้น การคายน้ำของพืชในการทดลอง B มากกว่าการทดลอง A
5. เมื่ออุณหภูมิสูงขึ้น การคายน้ำของพืชในการทดลอง B น้อยกว่าการทดลอง A

3. ชายสุขภาพดีคนหนึ่ง ทำกิจกรรมและอยู่ในสภาวะที่แตกต่างกัน ดังนี้

สภาวะ A นั่งทำงาน 2 ชั่วโมง ในห้องที่มีอุณหภูมิ 24 องศาเซลเซียส โดยมีการดื่มน้ำ

สภาวะ B เล่นกีฬากลางแจ้ง 2 ชั่วโมง ในบริเวณที่มีอุณหภูมิ 29 องศาเซลเซียส โดยไม่มีการดื่มน้ำ

ข้อใดกล่าวถูกต้องเกี่ยวกับกลไกของร่างกายในขณะที่ชายคนนี้อยู่ในสภาวะ A และ B

1. สภาวะ A ทำให้เลือดเข้มข้น ต่อมใต้สมองส่วนหลังไม่หลั่งฮอร์โมนเพื่อให้ร่างกายดูดน้ำกลับ
2. สภาวะ A ทำให้เลือดเจือจาง ต่อมใต้สมองส่วนหลังถูกกระตุ้นให้หลั่งฮอร์โมนเพื่อให้ร่างกายดูดน้ำกลับ
3. สภาวะ B ทำให้เลือดเจือจาง ต่อมใต้สมองส่วนหลังไม่หลั่งฮอร์โมนเพื่อให้ร่างกายดูดน้ำกลับ
4. สภาวะ B ทำให้เลือดเข้มข้น ต่อมใต้สมองส่วนหลังถูกกระตุ้นให้หลั่งฮอร์โมนเพื่อให้ร่างกายดูดน้ำกลับ
5. สภาวะ B ทำให้เลือดเจือจาง ต่อมใต้สมองส่วนหลังถูกกระตุ้นให้หลั่งฮอร์โมนเพื่อให้ร่างกายดูดน้ำกลับ

4.

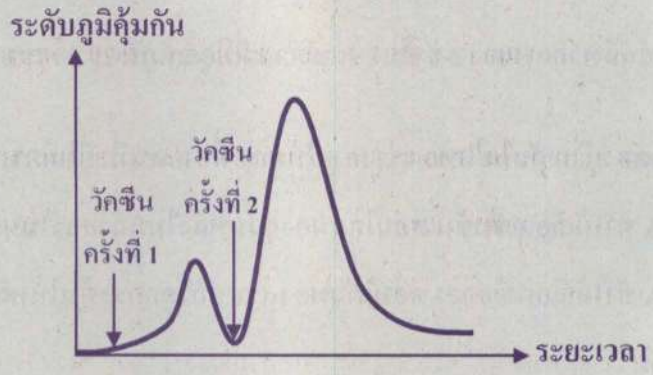

กราฟแสดงระดับภูมิคุ้มกันของร่างกายเมื่อได้รับวัคซีนครั้งที่ 1 และ 2 เป็นดังนี้

จากข้อมูล เพราะเหตุใดการฉีดวัคซีนครั้งที่ 2 จึงสามารถกระตุ้นระดับภูมิคุ้มกันของร่างกายได้สูงขึ้น

1. เซลล์ทีสร้างแอนติบอดีที่จำเพาะกับแอนติเจนได้มากขึ้น
2. เซลล์บีจำแอนติเจนแล้วส่งสัญญาณไปกระตุ้นเซลล์ทีได้ทันที
3. เซลล์ทีจำแอนติเจนแล้วส่งสัญญาณไปกระตุ้นเซลล์บีได้ทันที
4. ฟาโกไซต์สามารถทำลายแอนติบอดีได้มากขึ้น
5. ฟาโกไซต์สามารถพัฒนาไปเป็นเซลล์พลาสมาได้เร็วขึ้น

5. การทดสอบภูมิแพ้ทางผิวหนังด้วยวิธีสะกิด (Skin Prick Test) ทำได้โดยการหยดน้ำยาสกัดสารภูมิแพ้ลงบนผิวหนังและใช้เข็มสะกิดผิวหนังบริเวณนั้น ถ้าผู้ป่วยแพ้สารก่อภูมิแพ้ชนิดใดจะเกิดรอยนูน มีผื่นแดง และอาจรู้สึกคันในบริเวณที่หยดน้ำยาสกัดสารภูมิแพ้ชนิดนั้นไว้

ในการทดสอบข้างต้น กลไกใดของระบบภูมิคุ้มกันที่ทำให้ผิวหนังเกิดรอยนูนและมีผื่นแดง

1. การจดจำสารก่อภูมิแพ้ของเซลล์บี
2. การทำลายสารก่อภูมิแพ้ของแอนติเจน
3. การแบ่งตัวของเซลล์ทีเพื่อพัฒนาเป็นเซลล์พลาสมา
4. การส่งสัญญาณของเซลล์ทีเพื่อกระตุ้นแอนติฮิสตามิน
5. การหลั่งสารฮิสตามินของเซลล์โดยการกระตุ้นของแอนติบอดี

6.

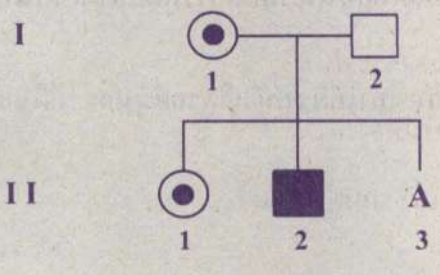

การถ่ายทอดทางพันธุกรรมของโรคกล้ามเนื้อลีบซึ่งควบคุมด้วยยีนด้อยบนโครโมโซม X ของครอบครัวหนึ่ง เป็นดังนี้

กำหนดให้

○ = ผู้หญิงปกติ

□ = ผู้ชายปกติ

● = ผู้หญิงเป็นกล้ามเนื้อลีบ

■ = ผู้ชายเป็นกล้ามเนื้อลีบ

◉ = ผู้หญิงปกติที่เป็นพาหะของโรค

กำหนดให้ A (บุคคลที่ 3 ในรุ่นที่ 2) คือ ผู้หญิงที่ไม่มีอาการของโรค แต่ยังไม่สามารถระบุได้ว่าเป็นพาหะของโรคกล้ามเนื้อลีบหรือไม่

เมื่อ A แต่งงานกับชายปกติ และก่อนตัดสินใจมีลูกพวกเขาจึงไปขอคำปรึกษาจากแพทย์เพื่อวางแผนการมีลูกในอนาคต

การให้คำปรึกษาเกี่ยวกับการถ่ายทอดพันธุกรรมของโรคกล้ามเนื้อลีบในข้อใดไม่ถูกต้อง

1. ถ้า A ไม่เป็นพาหะของโรค ลูกชายทุกคนไม่มีโอกาสเป็นโรค
2. ถ้า A ไม่เป็นพาหะของโรค ลูกสาวทุกคนไม่มีโอกาสเป็นโรค
3. ถ้า A เป็นพาหะของโรค ลูกชายแต่ละคนมีโอกาสร้อยละ 50 ที่จะเป็นโรค
4. ถ้า A เป็นพาหะของโรค ลูกสาวแต่ละคนมีโอกาสร้อยละ 50 ที่จะเป็นโรค
5. ถ้า A เป็นพาหะของโรค ลูกสาวแต่ละคนมีโอกาสร้อยละ 50 ที่จะเป็นพาหะของโรค

7. การใช้เทคโนโลยีชีวภาพในข้อใด ที่ทำให้ได้ลูกรุ่นใหม่มีลักษณะเหมือนเดิมทุกประการ

1. การผสมพันธุ์โคเนื้อให้มีลักษณะใหม่ตามที่ต้องการ
2. การปรับปรุงพันธุ์ข้าวหอมมะลิโดยการใช้รังสีแกมมา
3. การคัดเลือกพันธุ์ปลาทับทิมจากการผสมข้ามสายพันธุ์
4. การตัดต่อยีนของข้าวโพดให้มีความต้านทานต่อเชื้อรา
5. การโคลนลูกวัวนมโดยใช้เซลล์เต้านมจากแม่วัวนมต้นแบบ

8. แมลงสาบเป็นพาหะที่ก่อให้เกิดโรคหลายชนิดในมนุษย์ เช่น วัณโรค อหิวาตกโรค และโรคภูมิแพ้ โดยผลการวิจัยหนึ่งพบว่าแมลงสาบเยอรมันสามารถปรับตัวให้มีความต้านทานต่อยาฆ่าแมลงที่มีฤทธิ์รุนแรงที่สุดได้อย่างรวดเร็ว อีกทั้งยังพบว่าลูกแมลงสาบเยอรมันรุ่นต่อ ๆ มา มีความต้านทานต่อยาฆ่าแมลงเช่นกันแม้ไม่เคยสัมผัสกับยาฆ่าแมลงเหล่านั้นมาก่อน

จากข้อมูล ข้อใดกล่าวถึงความต้านทานต่อยาฆ่าแมลงของแมลงสาบไม่ถูกต้อง

1. ลูกแมลงสาบที่มีความต้านทานต่อยาฆ่าแมลงเกิดจากสิ่งมีชีวิตต่างสปีชีส์กัน
2. ยีนควบคุมความต้านทานต่อยาฆ่าแมลงสามารถถ่ายทอดไปยังแมลงสาบรุ่นถัดไปได้
3. ความต้านทานต่อยาฆ่าแมลงของแมลงสาบเป็นผลของความหลากหลายทางพันธุกรรม
4. ความต้านทานต่อยาฆ่าแมลงนี้เป็นความหลากหลายทางชีวภาพระดับเดียวกับการดื้อยาปฏิชีวนะของแบคทีเรีย
5. ความต้านทานต่อยาฆ่าแมลงของแมลงสาบทำให้มนุษย์มีความเสี่ยงต่อการติดโรคบางชนิดจากแมลงสาบมากขึ้น

9. ผีเสื้อชนิดหนึ่งมีวงจรชีวิตประมาณ 25 วัน ในธรรมชาติสามารถพบผีเสื้อชนิดนี้ได้ 3 สี ได้แก่ ขาว เทา และดำ ซึ่งลักษณะสีของผีเสื้อจะถูกควบคุมด้วยแอลลีล $W_1$ และ $W_2$ โดยจีโนไทป์ของผีเสื้อแต่ละสี แสดงดังตาราง

| สีของผีเสื้อ | จีโนไทป์ที่ควบคุมสีของผีเสื้อ |
|---|---|
| ขาว | $W_1$ $W_1$ |
| ดำ | $W_2$ $W_2$ |
| เทา | $W_1$ $W_2$ |

การสำรวจประชากรผีเสื้อชนิดนี้ในชุมชนแห่งหนึ่งที่มีต้นไม้เปลือกสีอ่อนจำนวนมากพบว่ามีผีเสื้อสีขาวจำนวนมากโดยไม่พบผีเสื้อสีอื่นเลย แต่ในช่วงเวลา 3 เดือนที่ผ่านมาพบว่าประชากรผีเสื้อในชุมชนนี้มีการเปลี่ยนแปลง โดยในช่วงที่ 1 พบผีเสื้อสีดำจำนวนหนึ่ง ซึ่งอพยพเข้ามาจากชุมชนใกล้เคียง และในช่วงที่ 2 ยังพบผีเสื้อสีขาวจำนวนมาก สีดำเล็กน้อย และพบว่ามีผีเสื้อสีเทาเกิดขึ้นจำนวนเล็กน้อย ส่วนในช่วงที่ 3 พบว่าผีเสื้อสีดำและเทาค่อย ๆ ลดลงจนชุมชนแห่งนี้มีเพียงผีเสื้อสีขาวเช่นเดิม

จากข้อมูล ข้อใดคือเหตุผลที่เป็นไปได้<u>มากที่สุด</u>ที่ทำให้ผีเสื้อสีดำและผีเสื้อสีเทาลดจำนวนลงในช่วงที่ 3

1. ผีเสื้อสีเทาและสีดำมีวงจรชีวิตสั้นกว่าผีเสื้อสีขาว
2. การผสมพันธุ์ระหว่างผีเสื้อสีดำและผีเสื้อสีขาวเพิ่มมากขึ้น
3. แอลลีล $W_2$ มีโอกาสเพิ่มจำนวนในกลุ่มประชากรนี้มากกว่าแอลลีล $W_1$
4. ผีเสื้อสีดำและสีเทาพรางตัวได้ไม่ดีในสิ่งแวดล้อมนี้จึงถูกล่าได้มากกว่า
5. ผีเสื้อสีเทาที่เกิดจากการผสมพันธุ์ของผีเสื้อสีขาวและสีดำเป็นสิ่งมีชีวิตที่เป็นหมัน

10.

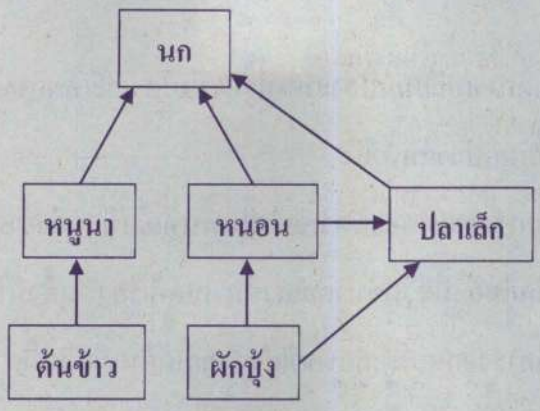

สายใยอาหารของระบบนิเวศหนึ่ง แสดงดังแผนภาพ

ถ้ามีงูที่กินเฉพาะหนูนาและปลาเล็กเป็นอาหารเข้ามาในระบบนิเวศแห่งนี้ โดยที่นกไม่กินงูชนิดนี้เป็นอาหาร

ข้อใดกล่าวถูกต้อง

1. นกและงูมีมวลชีวภาพสูงที่สุดในระบบนิเวศนี้
2. มวลชีวภาพของต้นข้าวน้อยกว่ามวลชีวภาพของหนูนา
3. ผลผลิตข้าวที่ได้จากระบบนิเวศนี้มีแนวโน้มเพิ่มมากขึ้น
4. ปลาเล็กจะเป็นผู้บริโภคลำดับที่ 2 และ 3 ในสายใยอาหารนี้
5. งูจะเป็นผู้บริโภคลำดับสุดท้ายเพียงชนิดเดียวในระบบนิเวศนี้

11. ป่าแห่งหนึ่งถูกปล่อยทิ้งร้างไว้เป็นเวลานานหลังจากการเกิดเหตุการณ์ไฟไหม้ป่ายาวนาน 1 สัปดาห์ ซึ่งทำให้ต้นไม้และสัตว์ในพื้นที่ล้มตายกลายเป็นพื้นที่ว่างเปล่า

จากข้อมูล ป่าแห่งนี้จะเกิดการเปลี่ยนแปลงแทนที่รูปแบบใด และเหตุการณ์ใดจะเกิดขึ้นเป็นลำดับแรกในการเปลี่ยนแปลงแทนที่นี้

1. แบบปฐมภูมิ และมีการอพยพของสัตว์เข้าไปในพื้นที่เมื่อมีแหล่งอาหารเกิดขึ้น
2. แบบปฐมภูมิ และมีกลุ่มสิ่งมีชีวิตขนาดเล็ก เช่น แบคทีเรีย เป็นสิ่งมีชีวิตผู้บุกเบิก
3. แบบปฐมภูมิ และมีการงอกของเมล็ดพืชที่ฝังตัวอยู่ใต้ดินเมื่อดินมีความชื้นที่เหมาะสม
4. แบบทุติยภูมิ และมีการอพยพของสัตว์เข้าไปในพื้นที่เพื่ออยู่อาศัย
5. แบบทุติยภูมิ และมีการงอกของเมล็ดพืชที่ฝังตัวอยู่ใต้ดินเมื่อดินมีความชื้นที่เหมาะสม

12. ปัจจุบันสัตว์หลายชนิดได้รับผลกระทบจากปัญหาสิ่งแวดล้อมหลายประการ เช่น การทำลายแหล่งที่อยู่อาศัยและการล่าสัตว์ของมนุษย์ ซึ่งส่งผลกระทบต่อการรักษาสมดุลของระบบนิเวศ นอกจากนี้การเปลี่ยนแปลงอุณหภูมิและสภาพอากาศที่แปรปรวนของโลก เช่น อุณหภูมิร้อนจัดหรือหนาวจัด หรือการมีฤดูกาลที่ยาวนานกว่าปกติ ส่งผลให้สัตว์ต้องเผชิญกับสภาพอากาศที่แปรปรวนอย่างรุนแรง ซึ่งไม่เหมาะกับการดำรงชีวิต สัตว์บางชนิดจึงหาอาหารได้ยากขึ้น การเจริญเติบโตของเชื้อโรคและปรสิตบางชนิดที่เป็นอันตรายต่อสัตว์เพิ่มขึ้น ทำให้ประชากรสัตว์บางชนิดไม่สามารถปรับตัวเข้ากับสภาพดังกล่าวได้และลดจำนวนลงอย่างรวดเร็ว

จากข้อมูล ผลกระทบต่อสัตว์ในข้อใดที่ไม่ได้เกิดจากภาวะโลกร้อน

1. การเพิ่มขึ้นของจำนวนพยาธิในปลา เพราะอุณหภูมิของน้ำเพิ่มสูงขึ้น
2. การสูญพันธุ์ของสิงโตภูเขา เพราะพื้นที่ป่าถูกตัดทำลายจึงถูกล่าได้ง่ายขึ้น
3. หมีขาวสามารถล่าอาหารได้น้อยลง เพราะมีการละลายของแผ่นน้ำแข็งมากขึ้น
4. อัตราการรอดของลูกเพนกวินลดลง เพราะแม่เพนกวินต้องใช้เวลาในการหาอาหารนานขึ้น
5. อัตราการตายของกวางเรนเดียร์เพิ่มขึ้น เพราะสภาพอากาศที่แปรปรวนทำให้หาอาหารยาก

13. ธาตุ A B C D และ E มีเลขอะตอมเป็นเลขคี่ที่เรียงลำดับจากน้อยไปมากอย่างต่อเนื่อง โดยอะตอมของธาตุ A B C และ D มีจำนวนโปรตอนน้อยกว่านิวตรอน 1 อนุภาค และธาตุ E มีสัญลักษณ์นิวเคลียร์ $^{40}_{19}E$

จากข้อมูล จำนวนอนุภาคในนิวเคลียสของธาตุในข้อใดถูกต้อง

1. ธาตุ A มีจำนวนอนุภาคในนิวเคลียส 22 อนุภาค
2. ธาตุ B มีจำนวนอนุภาคในนิวเคลียส 13 อนุภาค
3. ธาตุ C มีจำนวนอนุภาคในนิวเคลียส 16 อนุภาค
4. ธาตุ D มีจำนวนอนุภาคในนิวเคลียส 35 อนุภาค
5. ธาตุ E มีจำนวนอนุภาคในนิวเคลียส 59 อนุภาค

14. ธาตุ A B C และ D มีสมบัติดังนี้

ธาตุ A มีความเสถียร ไม่สร้างพันธะเคมีกับธาตุใด และมีเวเลนซ์อิเล็กตรอนอยู่ในระดับพลังงานที่ 3

ธาตุ B มีจำนวนโปรตอนน้อยกว่าธาตุ A 5 อนุภาค

ธาตุ C อยู่หมู่เดียวกับธาตุ B แต่มีขนาดเล็กกว่า

ธาตุ D มีเลขอะตอมมากกว่าธาตุ B 1 หน่วย

จากข้อมูล ข้อใดต่อไปนี้ถูกต้อง

1. ธาตุ C มีเวเลนซ์อิเล็กตรอนอยู่ในระดับพลังงานที่ 3
2. ธาตุ A มีจำนวนอิเล็กตรอนในระดับพลังงานที่ 1 เท่ากับ 8
3. ธาตุ B มีจำนวนอิเล็กตรอนในระดับพลังงานที่ 2 เท่ากับ 3
4. ธาตุ D มีจำนวนอิเล็กตรอนในระดับพลังงานที่ 3 เท่ากับ 4
5. ธาตุ C มีจำนวนเวเลนซ์อิเล็กตรอนมากกว่าธาตุ D 1 อนุภาค

15. ข้อมูลแสดงเลขอะตอมและเลขมวลของธาตุ 4 ชนิด เป็นดังนี้

| ธาตุ | เลขอะตอม | เลขมวล |
|---|---|---|
| A | 13 | 27 |
| B | 15 | 31 |
| C | 20 | 40 |
| D | 35 | 80 |

จากข้อมูล ข้อใดต่อไปนี้ถูกต้อง

1. $A^{3+}$ และ $C^{2+}$ มีการจัดเรียงอิเล็กตรอนเหมือนกัน
2. ธาตุ A มีความว่องไวในการเกิดปฏิกิริยามากกว่าธาตุ C
3. ธาตุ A และ C เป็นโลหะ ส่วนธาตุ B และ D เป็นอโลหะ
4. ธาตุ C มีสถานะเป็นแก๊ส ว่องไวต่อการเกิดปฏิกิริยาเคมี
5. ธาตุ B มีจำนวนอิเล็กตรอนในระดับพลังงานที่ 3 มากกว่าธาตุ D

16. กำหนดให้ A B C และ D เป็นสารบริสุทธิ์ที่มีสมบัติบางประการดังนี้

สาร A เป็นธาตุที่มีสถานะเป็นของแข็ง มีจุดเดือดสูง ทำปฏิกิริยารุนแรงกับน้ำ นำความร้อนและนำไฟฟ้าได้ดี

สาร B เกิดจากการทำปฏิกิริยาระหว่างธาตุ 2 ชนิด มีลักษณะเป็นผลึกสีขาว จุดเดือดและจุดหลอมเหลวสูงมาก บดเป็นผงละเอียดได้ง่าย ละลายน้ำได้ดี

สาร C เป็นธาตุที่มีสถานะเป็นแก๊ส มีสี และว่องไวต่อปฏิกิริยาเคมี เมื่อทำปฏิกิริยากับโลหะเกิดเป็นสารประกอบไอออนิก

สาร D เป็นธาตุที่มีสถานะเป็นของแข็ง ระเหิดง่ายกลายเป็นไอสีม่วง

จากข้อมูล ข้อสรุปใดต่อไปนี้ถูกต้อง

1. ธาตุ C มีแรงยึดเหนี่ยวระหว่างโมเลกุล คือ พันธะโคเวเลนต์
2. ธาตุ C สร้างพันธะไอออนิกกับโลหะโซเดียม มีสูตรเคมี คือ $NaC_2$
3. ธาตุ A สร้างพันธะกับธาตุ D โดยการใช้เวเลนซ์อิเล็กตรอนร่วมกัน
4. ธาตุ B สร้างพันธะกับธาตุ A อะตอม B จะรับอิเล็กตรอนกลายเป็น $B^-$
5. ธาตุ A สร้างพันธะกับคลอรีน อะตอม A จะให้อิเล็กตรอนกลายเป็น $A^+$

17. สาร ก ข และ ค มีสูตรเคมีและชนิดของพันธะซึ่งเป็นไปตามกฎออกเตต ดังนี้

| สาร | สูตรเคมี | ชนิดของพันธะ |
|---|---|---|
| ก | $XY_2$ | ไอออนิก |
| ข | $JW_3$ | ไอออนิก |
| ค | $ZQ_4$ | โคเวเลนต์ |

จากข้อมูล การระบุหมู่ของธาตุในข้อใดที่เป็นไปไม่ได้

| | ธาตุ | หมู่ |
|---|---|---|
| 1. | X | IIA |
| 2. | Y | VIIA |
| 3. | J | VA |
| 4. | W | VIIA |
| 5. | Z | IVA |

18. พิจารณาสมการเคมีของปฏิกิริยา ตามที่กำหนดให้ต่อไปนี้

ปฏิกิริยาที่ 1 $KClO_4(s) \longrightarrow KCl(s) + 2x(g)$

ปฏิกิริยาที่ 2 $4FeS_2(s) + 11x(g) \longrightarrow 2Fe_2O_3(s) + 8z(g)$

ปฏิกิริยาที่ 3 $NH_4OH(aq) \longrightarrow y(l) + r(g)$

ปฏิกิริยาที่ 4 $Cu(s) + 4HNO_3(aq) \longrightarrow Cu(NO_3)_2(aq) + 2w(g) + 2y(l)$

จากข้อมูล สารผลิตภัณฑ์ที่ได้จากปฏิกิริยาเคมีใดเป็นสาเหตุที่ทำให้เกิดฝนกรด

1. ปฏิกิริยาที่ 1 และ 2
2. ปฏิกิริยาที่ 2 และ 3
3. ปฏิกิริยาที่ 3 และ 4
4. ปฏิกิริยาที่ 2 และ 4
5. ปฏิกิริยาที่ 1 และ 4

19. ข้อมูลแสดงจำนวนอะตอมคาร์บอนของผลิตภัณฑ์ที่ได้จากกระบวนการกลั่นลำดับส่วนน้ำมันดิบในแต่ละชั้นของหอกลั่น เป็นดังนี้

| หอกลั่น | จำนวนอะตอมคาร์บอน |
|---|---|
| ชั้น P | 14 - 19 |
| ชั้น N | 20 - 35 |

จากข้อมูล การเปรียบเทียบแรงยึดเหนี่ยวระหว่างอะตอมในโมเลกุล และแรงยึดเหนี่ยวระหว่างโมเลกุลของผลิตภัณฑ์ที่ได้จากหอกลั่นชั้น P กับ N เป็นอย่างไร

| | แรงยึดเหนี่ยวระหว่างอะตอม | แรงยึดเหนี่ยวระหว่างโมเลกุล |
|---|---|---|
| 1. | P สูงกว่า N | P สูงกว่า N |
| 2. | P สูงกว่า N | P ต่ำกว่า N |
| 3. | P ต่ำกว่า N | P ใกล้เคียงกับ N |
| 4. | P ใกล้เคียงกับ N | P ต่ำกว่า N |
| 5. | P ใกล้เคียงกับ N | P ใกล้เคียงกับ N |

20. ข้อมูลแสดงสมบัติของพอลิเมอร์ 4 ชนิด ดังตาราง

| พอลิเมอร์ | สมบัติ |
|---|---|
| W | เหนียวไม่แตกง่าย ความหนาแน่นสูง ทนต่อสารเคมี |
| X | ยืดหยุ่นได้ ความเหนียวต่ำ ทนต่อการกรอบแตก |
| Y | แข็ง เปราะหักง่าย เป็นฉนวนความร้อน |
| Z | แข็งแรงทนทานและเหนียว ป้องกันการผ่านของแก๊สได้ดี |

จากข้อมูล ข้อใดต่อไปนี้ถูกต้อง

1. พอลิเมอร์ X และ Y มีโครงสร้างแบบกิ่ง
2. พอลิเมอร์ W มีจุดหลอมเหลวสูงกว่าพอลิเมอร์ X
3. พอลิเมอร์ X และ Z จัดเป็นพลาสติกเทอร์มอเซต
4. พอลิเมอร์ W นำมาผลิตเป็นตะกร้า หูกระทะ ขวดบรรจุยา
5. ผลิตภัณฑ์พลาสติกจากพอลิเมอร์ Y และ W สามารถนำกลับมาหลอมขึ้นรูปใหม่ได้

21. A B และ C เป็นสารอาหารกลุ่มที่ให้พลังงานแก่ร่างกาย มีสมบัติบางประการ ดังนี้

สาร A เป็นไตรกลีเซอไรด์ที่สกัดจากเมล็ดถั่วเหลือง แล้วนำมาเติมไฮโดรเจนได้สาร X

สาร B ทดสอบด้วยสารละลายคอปเปอร์(II)ซัลเฟตในเบสได้สารสีม่วง เมื่อสาร B ถูกย่อยอย่างสมบูรณ์ได้สาร Y

สาร C เป็นคาร์โบไฮเดรตที่มีขนาดโมเลกุลใหญ่มาก เมื่อต้มสาร C กับสารละลายกรดไฮโดรคลอริกได้สาร Z

จากข้อมูล ข้อสรุปใดถูกต้อง

1. สาร Z มีธาตุองค์ประกอบแตกต่างจากสาร X และ Y
2. สาร C เป็นได้ทั้งไดแซ็กคาไรด์และพอลิแซ็กคาไรด์
3. สาร A สามารถฟอกจางสีสารละลายไอโอดีนได้น้อยกว่าสาร X
4. ทดสอบสาร Z ด้วยสารละลายเบเนดิกต์ ไม่เกิดการเปลี่ยนแปลง
5. ทดสอบสาร B โดยให้ความร้อน แล้วหยดด้วยสารละลายคอปเปอร์(II)ซัลเฟตในเบสได้สารสีม่วง

22. นำตัวอย่างอาหารชนิดหนึ่งที่มีลักษณะเป็นของเหลว มาตรวจหาสารอาหาร โดยทำการทดลอง ดังนี้

การทดลองที่ 1 เติมสารละลายเบเนดิกต์ได้เป็นของเหลวขุ่นสีฟ้า แล้วนำไปต้ม ของเหลวขุ่นสีฟ้าเปลี่ยนเป็นตะกอนสีส้ม

การทดลองที่ 2 หยดสารละลายไอโอดีนทีละหยด ตัวอย่างอาหารยังคงเป็นสีเดิมจนกระทั่งหยดที่ 5 ตัวอย่างอาหารเปลี่ยนเป็นสีน้ำตาล โดยที่ไม่เปลี่ยนเป็นสีน้ำเงิน

การทดลองที่ 3 เติมสารละลายเบสได้ตะกอนขุ่นสีขาว แล้วหยดด้วยสารละลายคอปเปอร์(II)ซัลเฟต ได้สารแขวนลอยสีม่วง

ตัวอย่างอาหารในข้อใดให้ผลที่เป็นไปได้ตรงกับผลการทดลองมากที่สุด

1. น้ำส้มคั้นผสมนมสด
2. น้ำข้าวโพดผสมน้ำอ้อย
3. ไข่ขาวผสมน้ำตาลทราย
4. น้ำเต้าหู้รสจืดผสมแป้งมัน
5. น้ำมันถั่วเหลืองผสมแป้งสาลี

23.

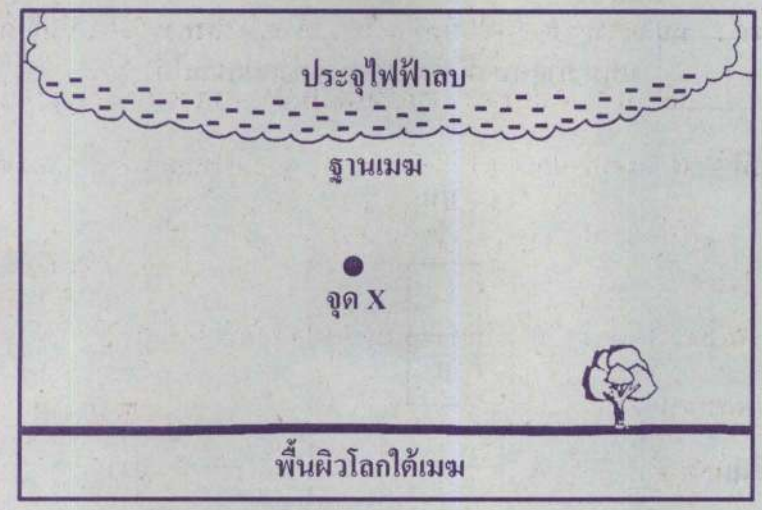

โดยปกติแล้ว พื้นผิวโลกมีสภาพเป็นกลางทางไฟฟ้า เนื่องจากประจุไฟฟ้าบวกและลบมีจำนวนเท่า ๆ กัน แต่ในช่วงที่เกิดพายุฝนฟ้าคะนอง บริเวณฐานเมฆจะมีประจุไฟฟ้าลบอยู่เป็นจำนวนมาก ดังภาพ แรงไฟฟ้าและสนามไฟฟ้าจากฐานเมฆจะทำให้พื้นผิวโลกที่อยู่ใต้ฐานเมฆไม่เป็นกลางทางไฟฟ้า

จากภาพ ทิศทางของสนามไฟฟ้าระหว่างฐานเมฆกับพื้นผิวโลกใต้เมฆเป็นอย่างไร และถ้านำอนุภาคที่มีประจุไฟฟ้าลบตัวหนึ่งไปไว้ที่จุด X จะมีแรงไฟฟ้าจากฐานเมฆกระทำต่ออนุภาคดังกล่าวหรือไม่ อย่างไร

| | ทิศทางของสนามไฟฟ้า | แรงไฟฟ้า |
|---|---|---|
| 1. | เข้าหาเมฆ | ไม่มี เพราะมีประจุไฟฟ้าลบเหมือนกัน |
| 2. | เข้าหาเมฆ | มี โดยมีทิศทางออกจากเมฆ |
| 3. | ออกจากเมฆ | ไม่มี เพราะมีประจุไฟฟ้าลบเหมือนกัน |
| 4. | ออกจากเมฆ | มี โดยมีทิศทางเข้าหาเมฆ |
| 5. | ออกจากเมฆ | มี โดยมีทิศทางออกจากเมฆ |

24. วางแท่งแม่เหล็ก 2 แท่ง ในตำแหน่งดังที่กำหนดในภาพ จากนั้น ยิงอิเล็กตรอนเข้าไปที่ตรงกลางระหว่างแท่งแม่เหล็กทั้งสอง ในทิศพุ่งเข้าและตั้งฉากกับระนาบของกระดาษ พบว่า อิเล็กตรอนเบนไปทางด้านบน

กำหนดให้ ● แทน อิเล็กตรอนที่กำลังเคลื่อนที่พุ่งเข้าและตั้งฉากกับระนาบของกระดาษ

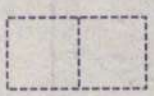
แทน ตำแหน่งที่สามารถวางแท่งแม่เหล็กได้

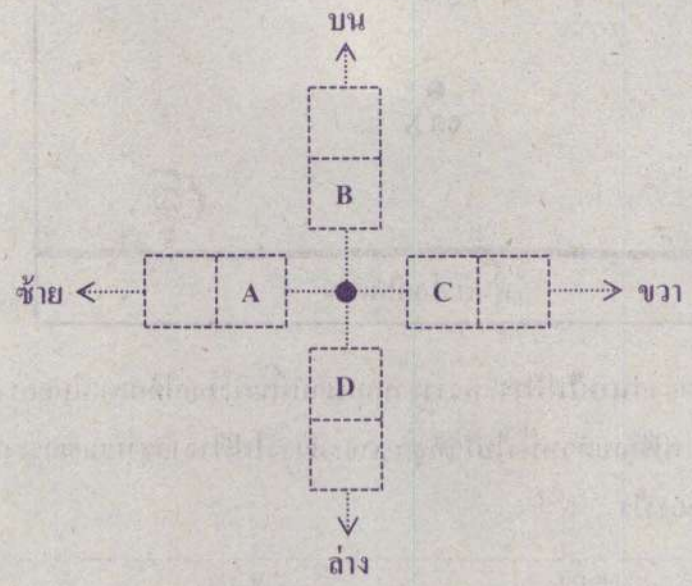

จากข้อมูล สนามแม่เหล็กมีทิศทางใด ขั้วเหนือและขั้วใต้ของแท่งแม่เหล็กคือตำแหน่งใด

| | ทิศทางของสนามแม่เหล็ก | ตำแหน่งขั้วแม่เหล็ก | |
|---|---|---|---|
| | | ขั้วเหนือ | ขั้วใต้ |
| 1. | จาก A ไปหา C | C | A |
| 2. | จาก A ไปหา C | A | C |
| 3. | จาก B ไปหา D | B | D |
| 4. | จาก B ไปหา D | D | B |
| 5. | จาก C ไปหา A | A | C |

25. ถ้าสมมติในอนาคตแรงนิวเคลียร์หายไปจากธรรมชาติ "ทุกอะตอมจะไม่สามารถคงสภาพอะตอมได้"

คำกล่าวข้างต้น ถูกต้องตามหลักการของแรงในธรรมชาติหรือไม่ เพราะเหตุใด

1. ถูกต้อง เพราะจะไม่มีแรงยึดเหนี่ยวระหว่างโปรตอนและนิวตรอนที่ทำให้มีนิวเคลียส
2. ถูกต้อง เพราะจะไม่มีแรงที่ทำหน้าที่ดึงดูดระหว่างนิวตรอนกับอิเล็กตรอนที่อยู่รอบ ๆ
3. ไม่ถูกต้อง เพราะยังมีแรงยึดเหนี่ยวระหว่างนิวคลีออนที่ทำให้มีนิวเคลียส
4. ไม่ถูกต้อง เพราะยังมีแรงไฟฟ้าระหว่างโปรตอนกับอิเล็กตรอนที่อยู่รอบ ๆ ให้คงสภาพอะตอมได้
5. ไม่ถูกต้อง เพราะยังมีแรงโน้มถ่วงกระทำระหว่างโปรตอน นิวตรอนและอิเล็กตรอนให้คงสภาพอะตอมได้

26.

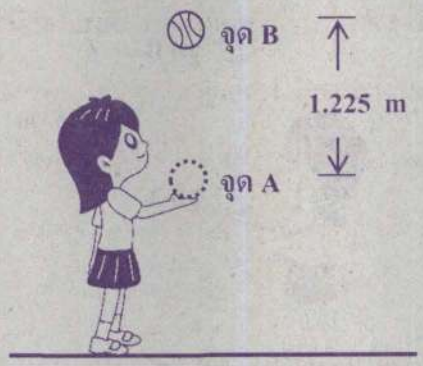

พิจารณาข้อมูลต่อไปนี้เพื่อใช้ในการตอบคำถามข้อ 26 - 27

โยนลูกบอลขึ้นในแนวดิ่งบนพื้นผิวโลก ลูกบอลเริ่มเคลื่อนที่จากจุด A ขึ้นไปถึงจุด B ซึ่งอยู่สูงจากจุด A 1.225 เมตร โดยใช้เวลา 0.5 วินาที แล้วเคลื่อนที่ลงถึงจุด A อีกครั้ง

การเคลื่อนที่ของลูกบอลจากจุด A ไปจุด B แล้วกลับมายังจุด A อีกครั้ง มีขนาดการกระจัดเท่าใด และมีขนาดของความเร็วเฉลี่ยเท่าใด

| | ขนาดการกระจัด (m) | ขนาดความเร็วเฉลี่ย (m/s) |
|---|---|---|
| 1. | 0 | 0 |
| 2. | 0 | 1.225 |
| 3. | 0 | 2.450 |
| 4. | 2.450 | 0 |
| 5. | 2.450 | 2.450 |

27.

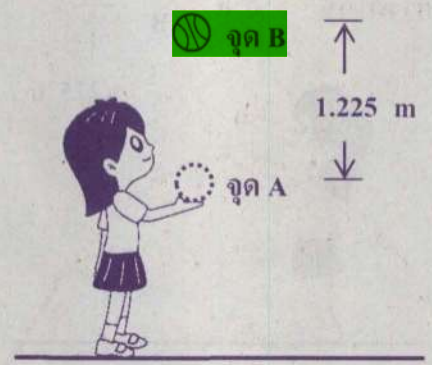

พิจารณาข้อมูลต่อไปนี้เพื่อใช้ในการตอบคำถามข้อ 26 - 27

โยนลูกบอลขึ้นในแนวดิ่งบนพื้นผิวโลก ลูกบอลเริ่มเคลื่อนที่จากจุด A ขึ้นไปถึงจุด B ซึ่งอยู่สูงจากจุด A 1.225 เมตร โดยใช้เวลา 0.5 วินาที แล้วเคลื่อนที่ลงถึงจุด A อีกครั้ง

ข้อความใดกล่าวถึงการเคลื่อนที่ของลูกบอลได้ถูกต้อง

1. ขณะขึ้นจากจุด A ไปจุด B ความเร่งมีทิศทางขึ้น
2. ขณะขึ้นจากจุด A ไปจุด B ความเร็วมีขนาดเพิ่มขึ้นอย่างต่อเนื่อง
3. ขณะอยู่ที่จุด B ความเร่งเป็นศูนย์
4. ขณะลงจากจุด B ไปจุด A ความเร่งมีขนาดลดลงอย่างต่อเนื่อง
5. ขณะลงจากจุด B ไปจุด A ความเร็วมีทิศทางลง

28.

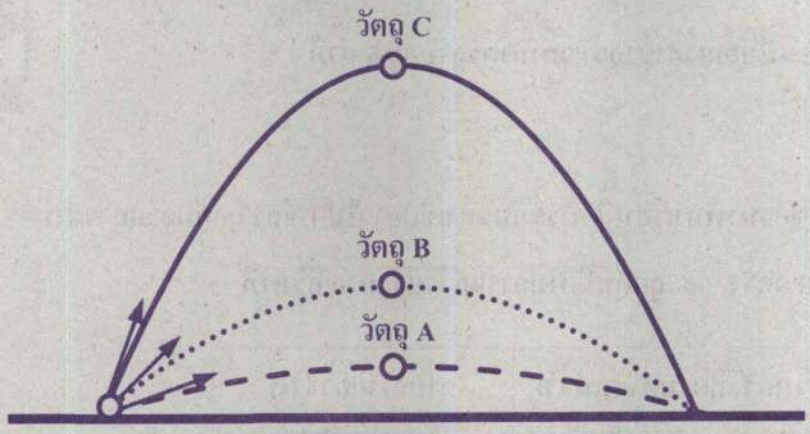

ยิงวัตถุ A B และ C ขึ้นจากพื้นที่ตำแหน่งเดียวกัน ทำมุมกับพื้น 20 องศา 45 องศา และ 70 องศา ตามลำดับ พบว่า วัตถุทั้งสามชิ้นมีเส้นทางการเคลื่อนที่เป็นดังภาพ และตกถึงพื้นที่ตำแหน่งเดียวกัน

กำหนดให้ ไม่ต้องพิจารณาแรงต้านของอากาศ

ข้อความใดกล่าวถูกต้อง

1. วัตถุ C เคลื่อนที่ด้วยความเร่งมากที่สุด
2. วัตถุ A และ C มีขนาดของความเร็วต้นเท่ากัน
3. วัตถุ A มีขนาดของความเร็วต้นน้อยกว่าวัตถุ B
4. วัตถุทั้งสามชิ้นมีความเร็วในแนวระดับไม่คงตัวตลอดการเคลื่อนที่
5. ที่จุดสูงสุดของวัตถุแต่ละชิ้น วัตถุ C มีความเร็วในแนวดิ่งมากที่สุด

29.

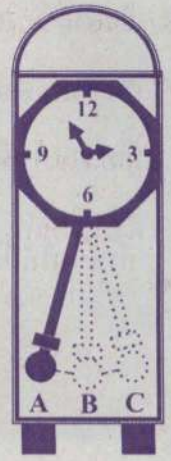

นาฬิกาลูกตุ้มเรือนหนึ่งมีลูกตุ้มแกว่งกลับไป-กลับมาผ่านตำแหน่ง A B และ C ดังภาพ โดยเมื่อลูกตุ้มนาฬิกาแกว่งกลับไป-กลับมาครบ 60 รอบ เข็มยาวจะขยับไป 1 ช่อง หรือ บอกเวลา 1 นาที

เนื่องจากนาฬิกาเรือนนี้ถูกใช้งานมาเป็นเวลานานแล้ว จึงมีความเสียดทานที่ทำให้ลูกตุ้มแกว่งช้ากว่าปกติ ส่งผลให้เมื่อเวลามาตรฐานผ่านไป 1 ชั่วโมง นาฬิกาเรือนนี้บอกเวลาช้ากว่าเวลามาตรฐานอยู่ 5 นาที

จากข้อมูลของนาฬิกาเรือนนี้ การขยับของเข็มยาวไป 1 ช่อง ลูกตุ้มจะแกว่งผ่านตำแหน่ง B กี่ครั้ง และลูกตุ้มมีคาบการแกว่งประมาณกี่วินาที

| | จำนวนครั้งที่ผ่านตำแหน่ง B | คาบการแกว่ง (s) |
|---|---|---|
| 1. | 120 | 1.09 |
| 2. | 120 | 0.92 |
| 3. | 60 | 1.09 |
| 4. | 60 | 1.00 |
| 5. | 60 | 0.92 |

30.

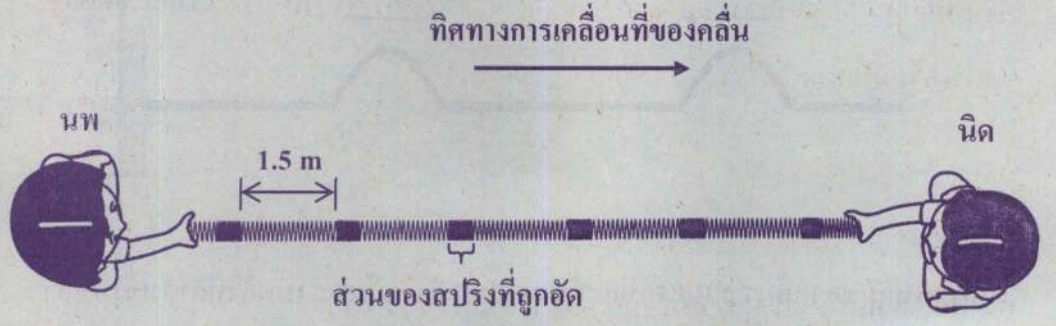

นพและนิดจับขดลวดสปริงคนละข้างและวางบนพื้นลื่น นพขยับปลายของขดลวดสปริงเข้าและออกจากตัวเองอย่างต่อเนื่อง พบว่า เกิดคลื่นบนขดลวดสปริงเคลื่อนที่เข้าหานิด โดยมีอัตราเร็วคลื่น 1.2 เมตรต่อวินาที และส่วนของสปริงที่ถูกอัดอยู่ห่างกัน 1.5 เมตร ดังภาพที่เป็นมุมมองจากด้านบน

คลื่นดังกล่าวเป็นคลื่นชนิดใด และอนุภาคของขดลวดสปริง ณ ตำแหน่งหนึ่ง ๆ จะเคลื่อนที่กลับไปกลับมาด้วยความถี่เท่าใด

| | ชนิดของคลื่น | ความถี่ (1/s) |
|---|---|---|
| 1. | คลื่นตามขวาง | 0.8 |
| 2. | คลื่นตามขวาง | 1.25 |
| 3. | คลื่นตามยาว | 0.8 |
| 4. | คลื่นตามยาว | 1.25 |
| 5. | คลื่นตามยาว | 1.8 |

31.

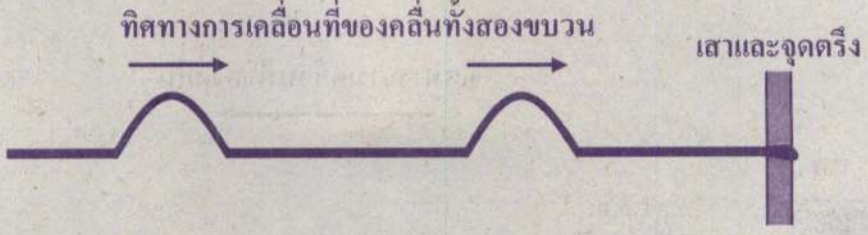

ตรึงเชือกยาวเส้นหนึ่งเข้ากับเสาให้แน่น จับปลายเชือกสะบัดในทิศทางขึ้นหนึ่งครั้ง เว้นช่วงเวลาเล็กน้อย แล้วสะบัดขึ้นอีกครั้ง พบว่า เกิดสันคลื่นของคลื่นดล 2 ขบวน ที่เหมือนกันทุกประการเคลื่อนที่เข้าหาเสา ดังภาพ

ในการพบกันของคลื่นขบวนแรกที่สะท้อนจากเสา กับ คลื่นขบวนหลังที่กำลังเข้าหาเสา ถ้ากล่าวว่า "คลื่นรวมจะมีแอมพลิจูดเป็นศูนย์ ทำให้ไม่เหลือคลื่นเคลื่อนที่บนเส้นเชือกอีก"

คำกล่าวดังกล่าว ถูกต้องตามหลักการของคลื่นหรือไม่ อย่างไร

1. ถูกต้อง เพราะคลื่นทั้งสองขบวนจะเกิดการแทรกสอดหักล้าง ทำให้ไม่เหลือคลื่นบนเส้นเชือกอีก
2. ไม่ถูกต้อง เพราะคลื่นทั้งสองขบวนจะเกิดการแทรกสอดเสริม ซึ่งแอมพลิจูดจะไม่เป็นศูนย์
3. ไม่ถูกต้อง เพราะคลื่นทั้งสองขบวนจะเกิดการแทรกสอดหักล้าง แล้วคลื่นจะเคลื่อนที่ผ่านกันไป
4. สรุปไม่ได้ เพราะไม่สามารถระบุได้ว่าคลื่นทั้งสองขบวนจะเกิดการแทรกสอดเสริมหรือหักล้าง
5. สรุปไม่ได้ เพราะไม่สามารถระบุได้ว่าคลื่นขบวนแรกที่สะท้อนจากเสาจะมีลักษณะเป็นสันคลื่นหรือท้องคลื่น

32.

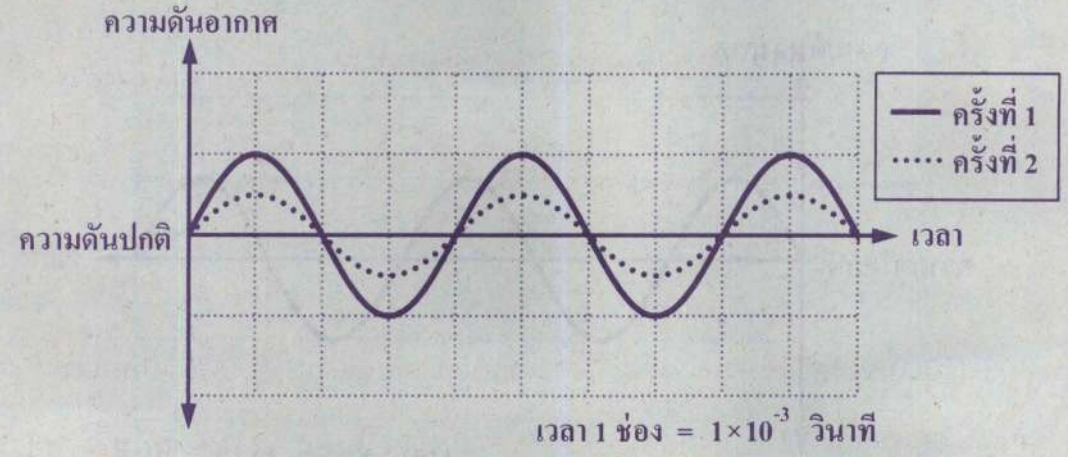

ศึกษาเสียงที่เกิดจากแหล่งกำเนิดเสียงที่เป็นจุด มีกำลังเสียงคงตัว และสามารถปรับค่าความถี่ของเสียงได้ ทดลองวัดความดันอากาศที่เวลาต่าง ๆ โดยจัดชุดการทดลองต่างกัน ได้ผลการวัดความดันอากาศ ดังกราฟ

ผลการวัดความดันอากาศครั้งที่ 2 เกิดจากการจัดชุดการทดลองอย่างไรเมื่อเปรียบเทียบกับครั้งที่ 1

| | ความถี่ของเสียง | ระยะห่างระหว่างเครื่องวัดกับแหล่งกำเนิดเสียง |
|---|---|---|
| 1. | น้อยลง | เท่าเดิม |
| 2. | น้อยลง | มากขึ้น |
| 3. | เท่าเดิม | น้อยลง |
| 4. | เท่าเดิม | มากขึ้น |
| 5. | มากขึ้น | น้อยลง |

33.

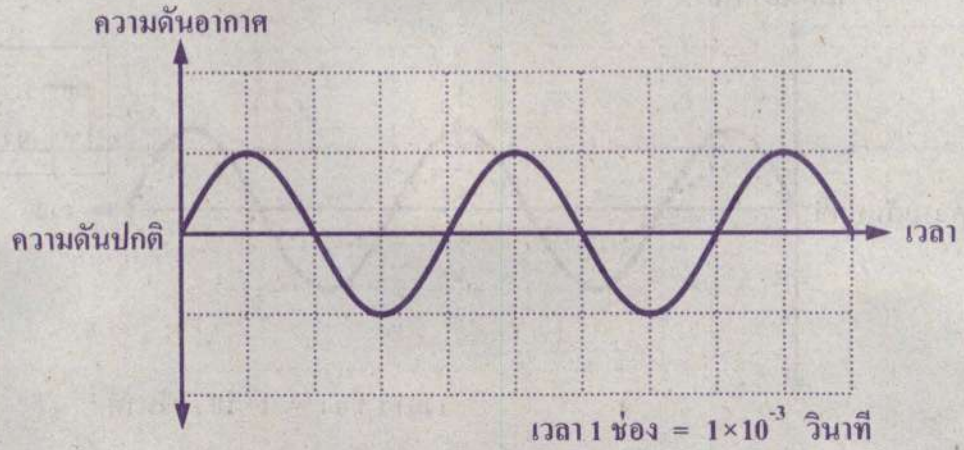

ศึกษาเสียงที่เกิดจากแหล่งกำเนิดเสียงที่เป็นจุด มีกำลังเสียงคงตัว และสามารถปรับค่าความถี่ของเสียงได้ วางแหล่งกำเนิดเสียง 2 แหล่ง ที่มีกำลังเสียงเท่ากัน ไว้ใกล้ ๆ กัน

แหล่งกำเนิดเสียง X ให้เสียงที่มีความถี่เท่ากับผลของการวัดความดันอากาศดังกราฟ

แหล่งกำเนิดเสียง Y ให้เสียงที่มีความถี่เท่ากับ 200 เฮิรตซ์

แหล่งกำเนิดเสียง X ให้เสียงความถี่เท่าใด และ ถ้าเปิดแหล่งกำเนิดเสียง X และ Y พร้อมกัน คนหูปกติจะได้ยินเสียงเป็นอย่างไร ถ้ากำหนดให้คนหูปกติสามารถได้ยินการเกิดบีต เมื่อความถี่บีตไม่เกิน 7 ครั้งต่อวินาที

| | ความถี่ (Hz) | ลักษณะของเสียง |
|---|---|---|
| 1. | 0.003 | เสียงดังอย่างต่อเนื่อง |
| 2. | 0.003 | เสียงดังสลับค่อย |
| 3. | 207 | เสียงดังอย่างต่อเนื่อง |
| 4. | 250 | เสียงดังสลับค่อย |
| 5. | 250 | เสียงดังอย่างต่อเนื่อง |

34.

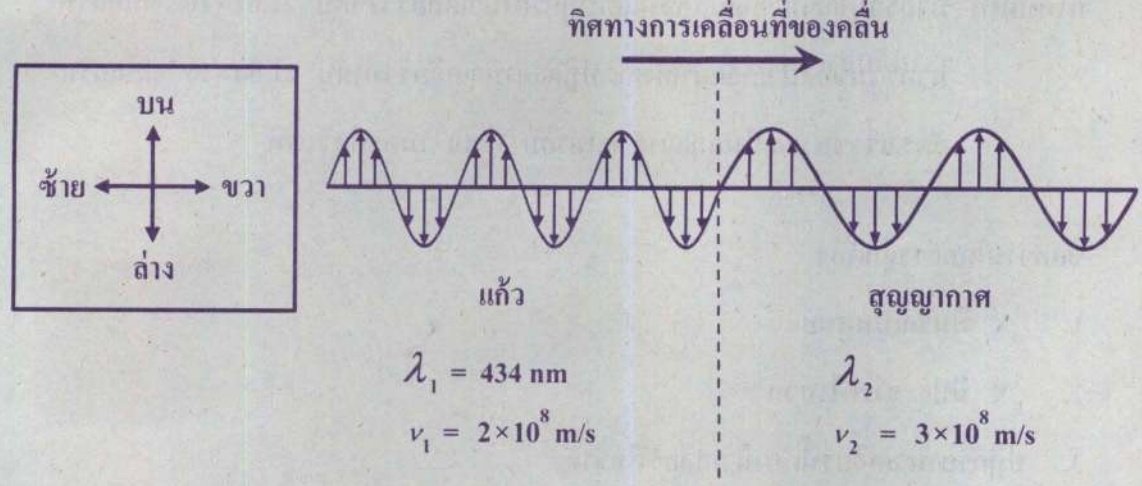

ยิงรังสีของแสงให้เคลื่อนที่จากแก้วไปยังสุญญากาศ พบว่า ความยาวคลื่น ( $\lambda$ ) และอัตราเร็ว ( $\nu$ ) มีการเปลี่ยนแปลง ถ้าคลื่นเคลื่อนที่จากซ้ายไปขวา โดยมีสนามแม่เหล็กทิศทางตามแนวบน - ล่าง ของระนาบกระดาษ ดังภาพ

ความยาวคลื่นในสุญญากาศ $\lambda_2$ มีค่าเป็นเท่าใด และทิศทางของสนามไฟฟ้าเป็นอย่างไร

| | $\lambda_2$ (nm) | ทิศทางของสนามไฟฟ้า |
|---|---|---|
| 1. | 651 | แนวพุ่งเข้า – พุ่งออก ตั้งฉากกับระนาบกระดาษ |
| 2. | 651 | แนวบน – ล่าง |
| 3. | 651 | แนวซ้าย – ขวา |
| 4. | 868 | แนวพุ่งเข้า – พุ่งออก ตั้งฉากกับระนาบกระดาษ |
| 5. | 868 | แนวบน – ล่าง |

35. พิจารณาปฏิกิริยานิวเคลียร์ต่อไปนี้

$$^{9}_{4}Be + ^{4}_{2}He \rightarrow ^{12}_{6}C + ^{1}_{0}X$$

กำหนดให้ มวลรวมของนิวเคลียสก่อนเกิดปฏิกิริยานิวเคลียร์ เท่ากับ $21.61\times10^{-27}$ กิโลกรัม

มวลรวมของนิวเคลียสหลังเกิดปฏิกิริยานิวเคลียร์ เท่ากับ $21.60\times10^{-27}$ กิโลกรัม

อัตราเร็วของแสงในสุญญากาศ เท่ากับ $3\times10^{8}$ เมตรต่อวินาที

ข้อความใดกล่าวถูกต้อง

1. $^{1}_{0}X$ มีมวลเป็นศูนย์
2. $^{1}_{0}X$ มีประจุไฟฟ้าบวก
3. ปฏิกิริยานิวเคลียร์นี้เป็นนิวเคลียร์ฟิชชัน
4. พลังงานที่ได้จากปฏิกิริยานิวเคลียร์ เท่ากับ $9\times10^{-13}$ จูล
5. มวลรวมของนิวเคลียสหลังเกิดปฏิกิริยานิวเคลียร์ มีค่าลดลง 0.01 กิโลกรัม

36. เมื่อวันที่ 1 มกราคม 2563 พบสารกัมมันตรังสีชนิดหนึ่ง 8,000 มิลลิกรัม ต่อมา วันที่ 5 มกราคม 2563 มีสารกัมมันตรังสีชนิดนี้ เหลืออยู่เพียง 500 มิลลิกรัม จากข้อมูล สารกัมมันตรังสีดังกล่าวมีค่าครึ่งชีวิตเท่าใด และวันที่ 7 มกราคม 2563 จะเหลือสารกัมมันตรังสีเท่าใด

| | ครึ่งชีวิต (ชั่วโมง) | สารกัมมันตรังสี ณ วันที่ 7 มกราคม 2563 (mg) |
|---|---|---|
| 1. | 24 | 62.5 |
| 2. | 24 | 125.0 |
| 3. | 24 | 250.0 |
| 4. | 30 | 125.0 |
| 5. | 30 | 250.0 |

37. ขณะเกิดแผ่นดินไหว ณ ศูนย์เกิดแผ่นดินไหว I และ II พร้อมกัน สถานีตรวจวัดคลื่นไหวสะเทือน A B C และ D ที่ตั้งอยู่ ณ ตำแหน่งต่าง ๆ บนผิวโลก ตรวจจับเวลาที่คลื่นปฐมภูมิและคลื่นทุติยภูมิเคลื่อนที่มาถึงสถานีตรวจวัดคลื่นไหวสะเทือนแต่ละแห่งได้ดังกราฟ

กำหนดให้ สถานีตรวจวัดคลื่นไหวสะเทือนทั้ง 4 แห่ง ตั้งเวลามาตรฐานของเครื่องวัดความไหวสะเทือนตรงกัน

| สถานีตรวจวัด | ศูนย์เกิดแผ่นดินไหว I | ศูนย์เกิดแผ่นดินไหว II |
|---|---|---|
| A | 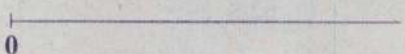 | 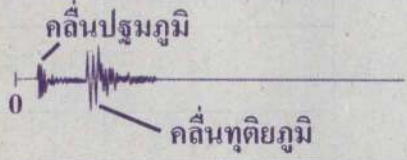 |
| B | 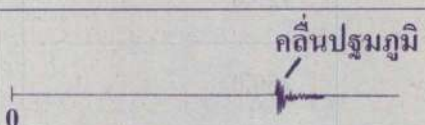 | 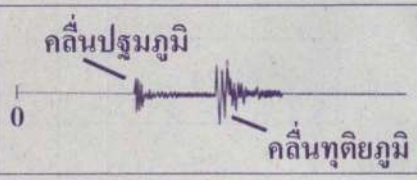 |
| C | 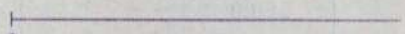 | 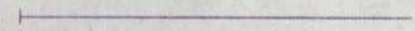 |
| D | 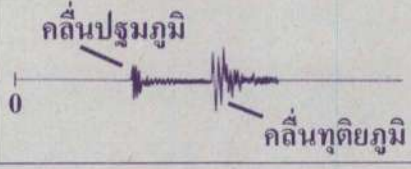 | 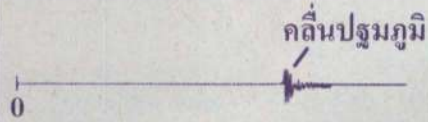 |

จากกราฟ ข้อความใดต่อไปนี้ไม่ถูกต้อง

1. เมื่อเกิดแผ่นดินไหวที่ศูนย์เกิดแผ่นดินไหว II สถานีตรวจวัด C ตั้งอยู่ในบริเวณเขตอับคลื่นปฐมภูมิ
2. เมื่อวัดจากจุดศูนย์เกิดแผ่นดินไหว I ไปตามผิวโลก สถานีตรวจวัด B จะอยู่ระหว่างมุม 140 - 180 องศา
3. เมื่อวัดจากจุดศูนย์เกิดแผ่นดินไหวไปตามผิวโลก ระยะทางจากศูนย์เกิดแผ่นดินไหว II ถึงสถานีตรวจวัด B มากกว่าระยะทางจากศูนย์เกิดแผ่นดินไหว II ถึงสถานีตรวจวัด A
4. เมื่อวัดจากจุดศูนย์เกิดแผ่นดินไหวไปตามผิวโลก ระยะทางจากศูนย์เกิดแผ่นดินไหว I ถึงสถานีตรวจวัด D มากกว่าระยะทางจากศูนย์เกิดแผ่นดินไหว II ถึงสถานีตรวจวัด D
5. เมื่อวัดจากจุดศูนย์เกิดแผ่นดินไหวไปตามผิวโลก ระยะทางจากศูนย์เกิดแผ่นดินไหว I ถึงสถานีตรวจวัด C มากกว่าระยะทางจากศูนย์เกิดแผ่นดินไหว II ถึงสถานีตรวจวัด A

38. การศึกษาหลักฐานทางธรณีวิทยาที่พบในปัจจุบันของแผ่นธรณีในพื้นที่ศึกษา 6 แผ่น ได้แก่ A B C D E และ F พบว่า กลุ่มหินที่พบในแผ่นธรณีทั้งหกแผ่นเป็นกลุ่มหินประเภทเดียวกันและมีอายุอยู่ในช่วง 500 - 146 ล้านปีก่อน นอกจากนี้ ยังพบหลักฐานจากซากดึกดำบรรพ์และหลักฐานจากภูมิอากาศโบราณ ดังตาราง

| แผ่นธรณี | ซากดึกดำบรรพ์ที่พบ | | | หินที่เกิดจากการสะสมตัวของตะกอนธารน้ำแข็ง อายุ 280 - 180 ล้านปี |
|---|---|---|---|---|
| | สัตว์บก ก. อายุ 488 - 470 ล้านปี | สัตว์บก ข. อายุ 359 - 299 ล้านปี | พืช ค. อายุ 150 ล้านปี - ปัจจุบัน | |
| A | พบ | พบ | พบ | พบ |
| B | พบ | ไม่พบ | ไม่พบ | ไม่พบ |
| C | พบ | พบ | ไม่พบ | ไม่พบ |
| D | พบ | พบ | ไม่พบ | พบ |
| E | พบ | พบ | พบ | พบ |
| F | พบ | ไม่พบ | ไม่พบ | ไม่พบ |

จากหลักฐานข้างต้น นักธรณีวิทยาคนหนึ่งตั้งสมมติฐานว่าในอดีตแผ่นธรณี A เคยเป็นผืนแผ่นดินขนาดใหญ่เพียงแผ่นเดียวมาก่อน ต่อมาเกิดการแตกเป็นแผ่นธรณีขนาดเล็กและเคลื่อนที่แยกออกมาจากแผ่นธรณีขนาดใหญ่เดิม โดยแยกออกมาในช่วงเวลาต่าง ๆ กัน จำนวน 5 แผ่น ได้แก่ แผ่นธรณี B C D E และ F

จากข้อมูล ถ้าสมมติฐานดังกล่าวเป็นจริง แผ่นธรณีใดบ้างที่คาดว่าแตกและเคลื่อนที่แยกออกมาจากแผ่นธรณี A ในช่วง 300 - 160 ล้านปีที่ผ่านมา

1. แผ่นธรณี B และ C
2. แผ่นธรณี B และ F
3. แผ่นธรณี C และ D
4. แผ่นธรณี D และ E
5. แผ่นธรณี E และ F

39.

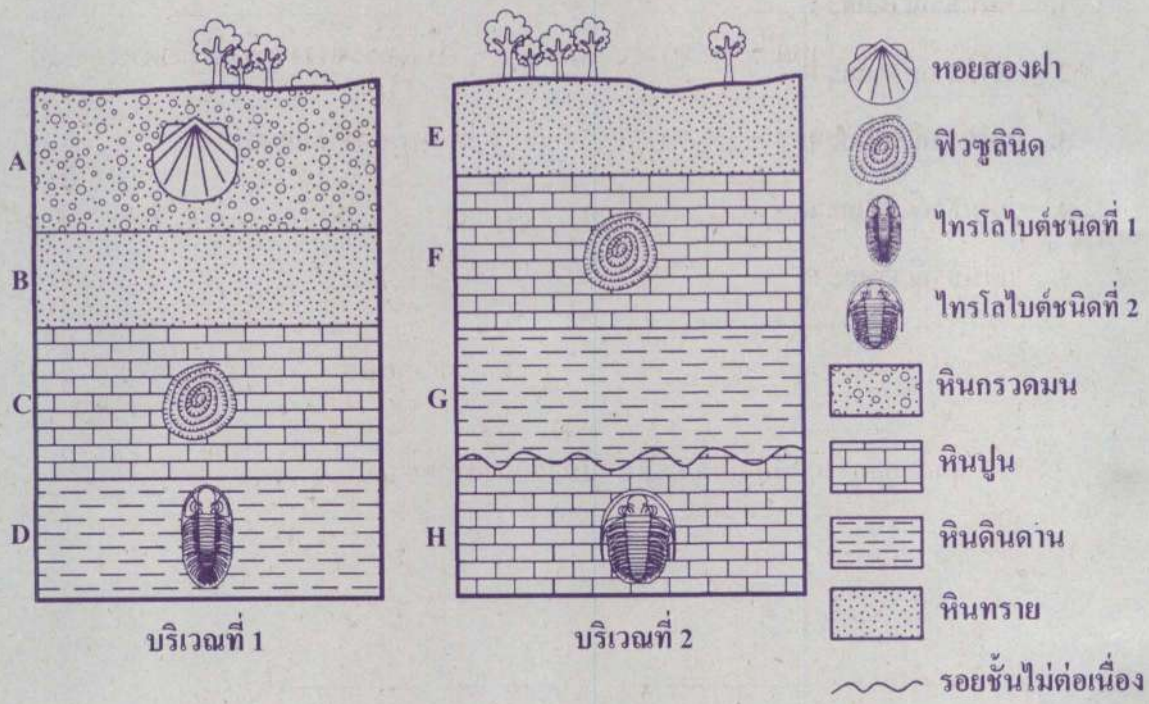

ภาพวาดแสดงหน้าตัดของชั้นหินและซากดึกดำบรรพ์ดัชนีที่พบในพื้นที่ 2 บริเวณ ซึ่งอยู่ใกล้เคียงกัน เป็นดังนี้

บริเวณที่ 1 บริเวณที่ 2

จากข้อมูล ข้อความใดต่อไปนี้ไม่ถูกต้อง

1. ชั้นหินปูน C มีอายุใกล้เคียงกับชั้นหินปูน F
2. ชั้นหินทราย B มีอายุน้อยกว่าชั้นหินดินดาน G
3. ในอดีต พื้นที่บริเวณที่ 1 และบริเวณที่ 2 ต่างเคยเป็นทะเลมาก่อน
4. ซากดึกดำบรรพ์ของไทรโลไบต์ที่พบในชั้นหินบริเวณที่ 1 มีอายุใกล้เคียงกับที่พบในบริเวณที่ 2
5. ซากดึกดำบรรพ์ของฟิวซูลินิดที่พบในชั้นหินบริเวณที่ 2 มีอายุเก่าแก่กว่าซากดึกดำบรรพ์ของหอยสองฝาที่พบในชั้นหินบริเวณที่ 1

40. ข้อมูลแสดงวิวัฒนาการของดาวฤกษ์ 3 ดวง เป็นดังนี้

| ดาวฤกษ์ | วิวัฒนาการของดาวฤกษ์ |
|---|---|
| A | ดาวฤกษ์ ⟶ ดาวยักษ์แดง ⟶ ดาวแคระขาว และเนบิวลาดาวเคราะห์ |
| B | ดาวฤกษ์ ⟶ ดาวยักษ์ใหญ่แดง ⟶ หลุมดำ และเนบิวลา |
| C | ดาวฤกษ์ ⟶ ดาวยักษ์ใหญ่แดง ⟶ ดาวนิวตรอน และเนบิวลา |

จากข้อมูล มวลของดาวฤกษ์ก่อนเกิดในข้อใดต่อไปนี้ สอดคล้องกับวิวัฒนาการของดาวฤกษ์ที่กำหนด

| | มวลของดาวฤกษ์ก่อนเกิดเทียบกับมวลดวงอาทิตย์ (เท่า) | | |
|---|---|---|---|
| | ดาวฤกษ์ A | ดาวฤกษ์ B | ดาวฤกษ์ C |
| 1. | 12.6 | 2.5 | 40.0 |
| 2. | 5.8 | 33.0 | 15.5 |
| 3. | 14.3 | 17.0 | 8.5 |
| 4. | 19.0 | 3.5 | 6.7 |
| 5. | 1.4 | 22.5 | 4.2 |

**ตอนที่ 2** แบบปรนัยเลือกตอบเชิงซ้อน เลือกคำตอบที่ถูกต้องในแต่ละคำถามย่อย จำนวน 4 ข้อ (ข้อ 41 - 44) ข้อละ 5 คะแนน รวม 20 คะแนน

41. การสำรวจลักษณะทางพันธุกรรมที่ควบคุมด้วยยีนบนออโตโซมของครอบครัวหนึ่ง เป็นดังตาราง

| บุคคลในครอบครัว | ลักษณะทางพันธุกรรม | | |
|---|---|---|---|
| | การมีลักยิ้ม | การห่อลิ้น | หมู่เลือด |
| พ่อ | ไม่มี | ได้ | เอ |
| แม่ | มี | ไม่ได้ | บี |
| ลูกคนที่ 1 | มี | ไม่ได้ | บี |
| ลูกคนที่ 2 | ไม่มี | ได้ | เอ |

กำหนดให้ การมีลักยิ้ม เป็นลักษณะเด่นที่ควบคุมด้วยแอลลีล F
การห่อลิ้นได้ เป็นลักษณะเด่นที่ควบคุมด้วยแอลลีล D

ข้อความต่อไปนี้กล่าวถึงลักษณะทางพันธุกรรมของครอบครัวนี้ถูกต้องใช่หรือไม่

| ข้อความ | ใช่ หรือ ไม่ใช่ |
|---|---|
| 41.1 การมีลักยิ้มของแม่มีจีโนไทป์เป็น FF และลูกคนที่ 1 มีจีโนไทป์เป็น Ff | ใช่ / ไม่ใช่ |
| 41.2 ลูกสาวและลูกชายของครอบครัวนี้มีโอกาสห่อลิ้นได้เท่ากันคือร้อยละ 50 | ใช่ / ไม่ใช่ |
| 41.3 ลูกคนที่ 3 ของครอบครัวนี้ จะมีหมู่เลือดเป็น เอบี หรือ โอ เท่านั้น | ใช่ / ไม่ใช่ |

42. การทดลองเพื่อสนับสนุนปัจจัยที่มีผลต่อการเกิดปฏิกิริยาเคมีระหว่างหินปูน ( $CaCO_3$ ) กับสารละลายกรด X และ Y ที่อุณหภูมิ 25 °C แล้วบันทึกเวลาตั้งแต่เริ่มจนสิ้นสุดปฏิกิริยา ได้ผลการทดลอง ดังนี้

| การทดลองที่ | สารละลายกรด | | ลักษณะหินปูน | เวลา (s) |
|---|---|---|---|---|
| | ชนิด | ความเข้มข้น (ร้อยละโดยมวลต่อปริมาตร ) | | |
| 1 | X | 0.5 | ผงละเอียด | $T_1$ |
| 2 | X | 1.0 | ก้อนกลม | $T_2$ |
| 3 | Y | 0.5 | ผงละเอียด | $T_3$ |
| 4 | Y | 1.0 | ก้อนกลม | $T_4$ |

กำหนดให้ ปริมาตรกรดและมวลของหินปูนเท่ากันทุกการทดลอง

จากข้อมูล ข้อสรุปเกี่ยวกับอัตราการเกิดปฏิกิริยาเคมีที่ทำการทดลองต่อไปนี้ถูกต้องใช่หรือไม่

| ข้อความ | ใช่ / ไม่ใช่ |
|---|---|
| 42.1 อัตราการเกิดปฏิกิริยาเคมีในการทดลองที่ 4 เร็วกว่าการทดลองที่ 3 | ใช่ / ไม่ใช่ |
| 42.2 ถ้า $T_1$ มากกว่า $T_2$ แสดงว่า ความเข้มข้นของสารละลายกรดมีผลต่ออัตราการเกิดปฏิกิริยามากกว่าพื้นที่ผิว | ใช่ / ไม่ใช่ |
| 42.3 ถ้านำสารละลายกรด X และ Y ในปริมาณเท่ากัน ทำปฏิกิริยากับโลหะแมกนีเซียม เป็นเวลา 1 นาที พบว่า สารละลายกรด X ทำปฏิกิริยากับโลหะแมกนีเซียมจะมีฟองแก๊สเกิดขึ้นมากกว่าสารละลายกรด Y ดังนั้น $T_1$ มากกว่า $T_3$ | ใช่ / ไม่ใช่ |

43.

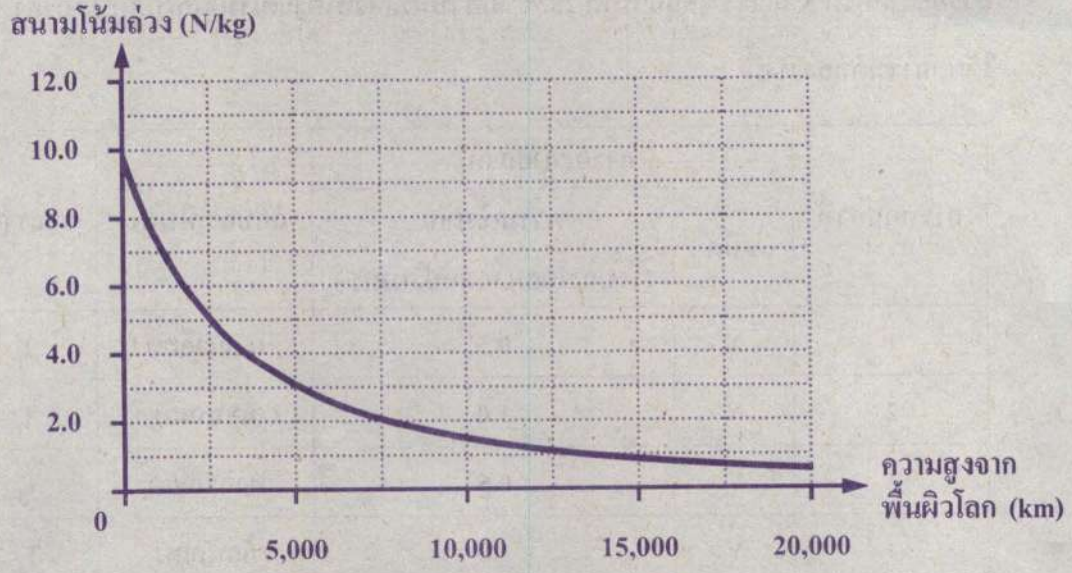

พิจารณาความสัมพันธ์ระหว่างสนามโน้มถ่วงของโลกกับความสูงจากพื้นผิวโลกดังกราฟต่อไปนี้

ข้อความต่อไปนี้กล่าวถูกต้องตามหลักการของสนามโน้มถ่วงใช่หรือไม่

| ข้อความ | ใช่ หรือ ไม่ใช่ |
|---|---|
| 43.1 แรงโน้มถ่วงของโลกที่กระทำต่อวัตถุที่มีมวล 6 กิโลกรัม ซึ่งอยู่ที่ความสูงจากพื้นผิวโลก 5,000 กิโลเมตร มีค่าเป็นครึ่งหนึ่งของน้ำหนักของวัตถุนั้นที่พื้นผิวโลก | ใช่ / ไม่ใช่ |
| 43.2 ถ้าทดลองปล่อยวัตถุที่มีมวล 2 กิโลกรัม ให้ตกแบบเสรี แล้ววัตถุเริ่มต้นเคลื่อนที่ด้วยความเร่งโน้มถ่วง 2.0 เมตรต่อวินาที$^2$ แสดงว่า วัตถุถูกปล่อยจากความสูงจากพื้นผิวโลก 7,500 กิโลเมตร | ใช่ / ไม่ใช่ |
| 43.3 ถ้านักบินอวกาศคนหนึ่งสามารถลอยตัวอยู่ในยานอวกาศที่กำลังโคจรรอบโลกที่ความสูงจากพื้นผิวโลก 350 กิโลเมตร แสดงว่า แรงโน้มถ่วงของโลกที่กระทำต่อนักบินอวกาศคนดังกล่าวมีค่าเท่ากับศูนย์ | ใช่ / ไม่ใช่ |

44. ทดลองส่งจรวดขนส่งยานอวกาศออกจากวงโคจรที่ระดับความสูงจากผิวโลก 3 ตำแหน่ง ดังนี้

| ตำแหน่งส่งจรวด | ความสูงจากผิวโลก (กิโลเมตร) |
|---|---|
| A | 0 (ที่ผิวโลก) |
| B | 200 |
| C | 400 |

จากข้อมูล ข้อสรุปต่อไปนี้ถูกต้องใช่หรือไม่

| ข้อความ | ใช่ หรือ ไม่ใช่ |
|---|---|
| 44.1 จรวดที่ส่งจากตำแหน่ง A ต้องมีขนาดความเร็วหลุดพ้นมากกว่าจรวดที่ส่งจากตำแหน่ง B จึงจะขึ้นไปพ้นจากแรงโน้มถ่วงของโลกได้ | ใช่ / ไม่ใช่ |
| 44.2 ถ้าต้องการส่งจรวดให้โคจรรอบโลกที่ความสูงจากผิวโลก 10,000 กิโลเมตร ขนาดความเร็วในวงโคจรของจรวดที่ส่งจากตำแหน่ง C มีค่ามากกว่าขนาดความเร็วในวงโคจรของจรวดที่ส่งจากตำแหน่ง A | ใช่ / ไม่ใช่ |
| 44.3 ถ้าส่งจรวดจากตำแหน่งทั้งสามด้วยขนาดความเร็วเท่ากับขนาดความเร็วหลุดพ้นที่ตำแหน่ง C แล้ว จรวดที่ส่งจากตำแหน่งทั้งสามจะขึ้นไปพ้นจากแรงโน้มถ่วงของโลกได้ | ใช่ / ไม่ใช่ |

051

## ** กระดาษคำตอบ รหัสวิชา 05 วิทยาศาสตร์ **

**คำสั่ง** : ให้นักเรียนระบายรหัสชุดข้อสอบที่ปรากฏบนหน้าปกแบบทดสอบวิชาวิทยาศาสตร์ ลงบนกระดาษคำตอบนี้ให้ถูกต้อง จึงจะได้คะแนน

| รหัสชุดข้อสอบวิชาวิทยาศาสตร์ | |
|---|---|
| ● 100 | ○ 200 |

**ตอนที่ 1** : แบบปรนัย 5 ตัวเลือก จำนวน 40 ข้อ ข้อละ 2 คะแนน รวม 80 คะแนน

**วิธีการตอบ** ระบาย 1 คำตอบ ที่เป็นคำตอบที่ถูกที่สุดในแต่ละข้อ

ข้อ 1-40

| | | | |
|---|---|---|---|
| 1 ①●③④⑤ | 11 ①②③④● | 21 ①②③④● | 31 ①②●④⑤ |
| 2 ①②③●⑤ | 12 ①●③④⑤ | 22 ●②③④⑤ | 32 ①②③●⑤ |
| 3 ①②③●⑤ | 13 ①②③●⑤ | 23 ①●③④⑤ | 33 ①②③④● |
| 4 ①②●④⑤ | 14 ①②③●⑤ | 24 ①●③④⑤ | 34 ●②③④⑤ |
| 5 ①②③④● | 15 ①②●④⑤ | 25 ●②③④⑤ | 35 ①②③●⑤ |
| 6 ①②③●⑤ | 16 ①②③④● | 26 ●②③④⑤ | 36 ①●③④⑤ |
| 7 ①②③④● | 17 ①②●④⑤ | 27 ①②③④● | 37 ①②③●⑤ |
| 8 ●②③④⑤ | 18 ①②③●⑤ | 28 ①●③④⑤ | 38 ①②●④⑤ |
| 9 ①②③●⑤ | 19 ①②③●⑤ | 29 ●②③④⑤ | 39 ①②③●⑤ |
| 10 ①②●④⑤ | 20 ①●③④⑤ | 30 ①②●④⑤ | 40 ①●③④⑤ |

ตอนที่ 2 : แบบประนัยเลือกตอบเชิงซ้อน จำนวน 4 ข้อ ข้อละ 5 คะแนน รวม 20 คะแนน

วิธีการตอบ/ ระบายคำตอบของแต่ละคำถามย่อยลงในกระดาษคำตอบ

หากเลือก "ใช่" ให้ระบาย ① หากเลือก "ไม่ใช่" ให้ระบาย ②

| ข้อ 41 | | |
|---|---|---|
| คำถามย่อย | ใช่ | ไม่ใช่ |
| 41.1 | ① | ● |
| 41.2 | ● | ② |
| 41.3 | ① | ● |

| ข้อ 42 | | |
|---|---|---|
| คำถามย่อย | ใช่ | ไม่ใช่ |
| 42.1 | ① | ● |
| 42.2 | ● | ② |
| 42.3 | ① | ● |

| ข้อ 43 | | |
|---|---|---|
| คำถามย่อย | ใช่ | ไม่ใช่ |
| 43.1 | ① | ● |
| 43.2 | ● | ② |
| 43.3 | ① | ● |

| ข้อ 44 | | |
|---|---|---|
| คำถามย่อย | ใช่ | ไม่ใช่ |
| 44.1 | ● | ② |
| 44.2 | ① | ● |
| 44.3 | ① | ● |